SCHULE KIRCHWERDER

Delfin der Woche

Aufgabe #18

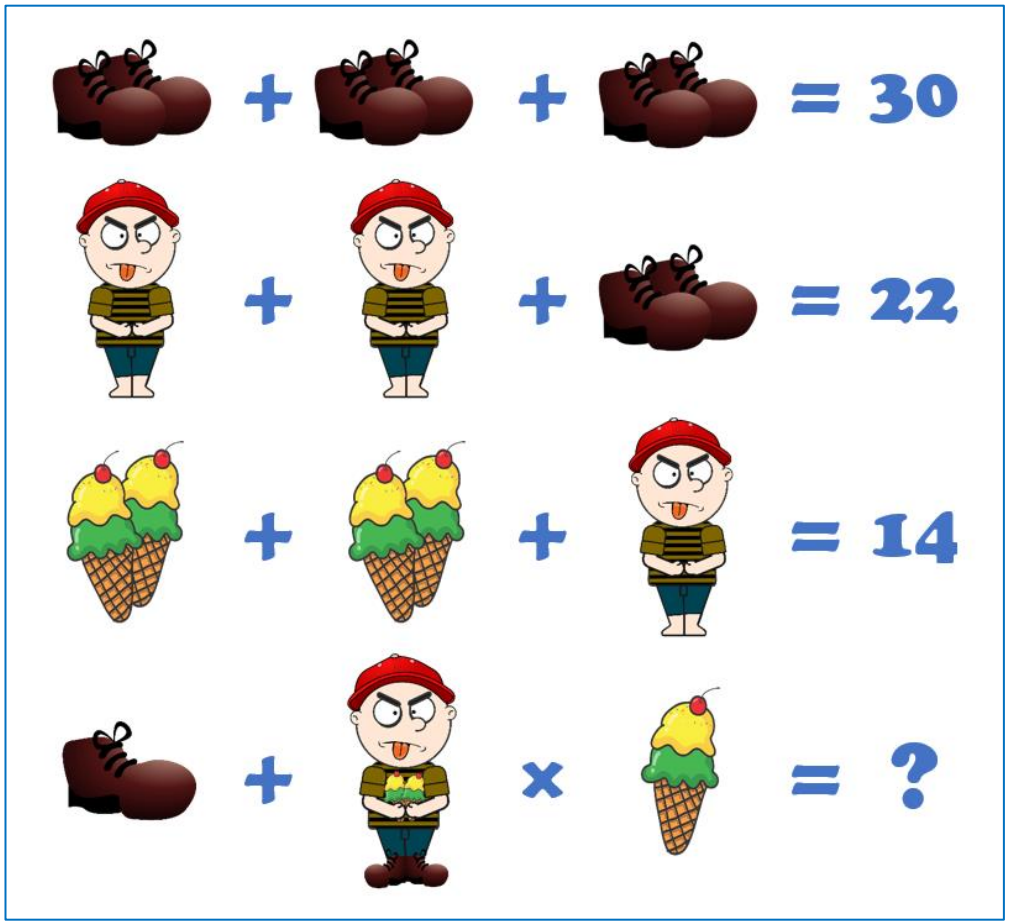

– Abgabe bis: 12.04.2024

Mathe mal anders

In der Abbildung rechts siehst du mehrere ungewöhnliche Rechenaufgaben.

Die meisten davon sind bereits gelöst.

Berechne das Ergebnis, das sich in der letzten Aufgabe hinter dem Fragezeichen verbirgt.

Notiere deine Lösung samt Lösungsweg auf der Rückseite.

Die korrekte Lösung findest du nach Ablauf der Abgabefrist auf der Schulhomepage.

Viel Erfolg!

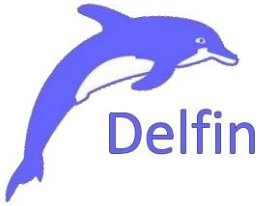

SCHULE KIRCHWERDER

Delfin der Woche

Name: _____

Klasse: _____

Viel Erfolg!